Όνομα : _____

4.2 Ο αριθμός οχτώ

Άρχισε από το κυκλάκι με τον αριθμό 1.
Ύστερα ακολούθησε τα βέλη.

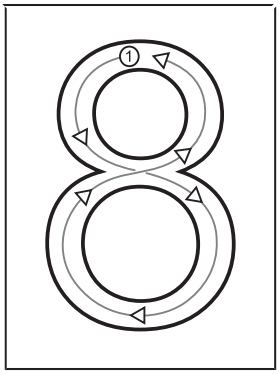

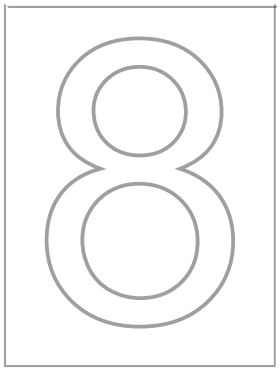

Γράψε τον αριθμό 8, οχτώ φορές

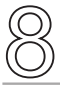

Χρωμάτισε τον 8ο όροφο του σπιτιού.

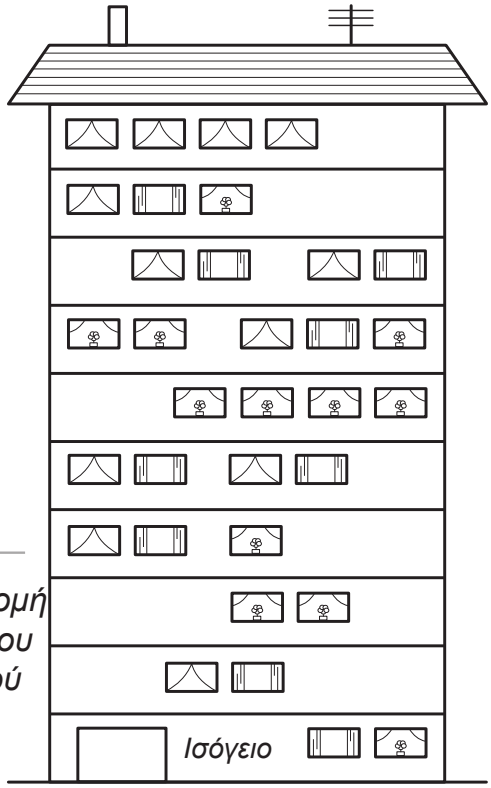

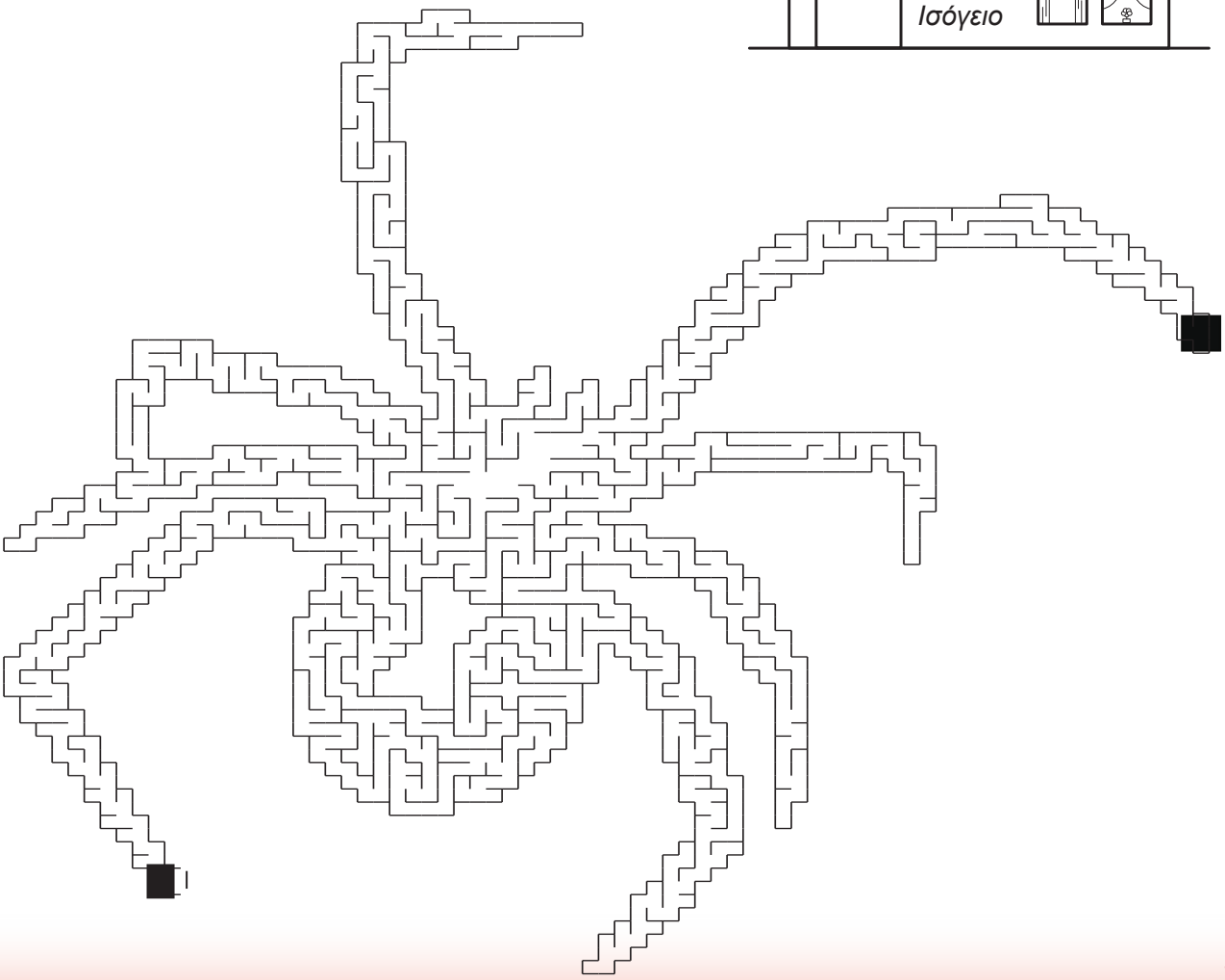

Αρίθμησε τα πόδια της αράχνης και χρωμάτισε τη διαδρομή του λαβύρινθου από την κουκκίδα που είναι στην άκρη του μπροστινού ποδιού μέχρι στο αντίθετο σημείο του πισινού ποδιού.

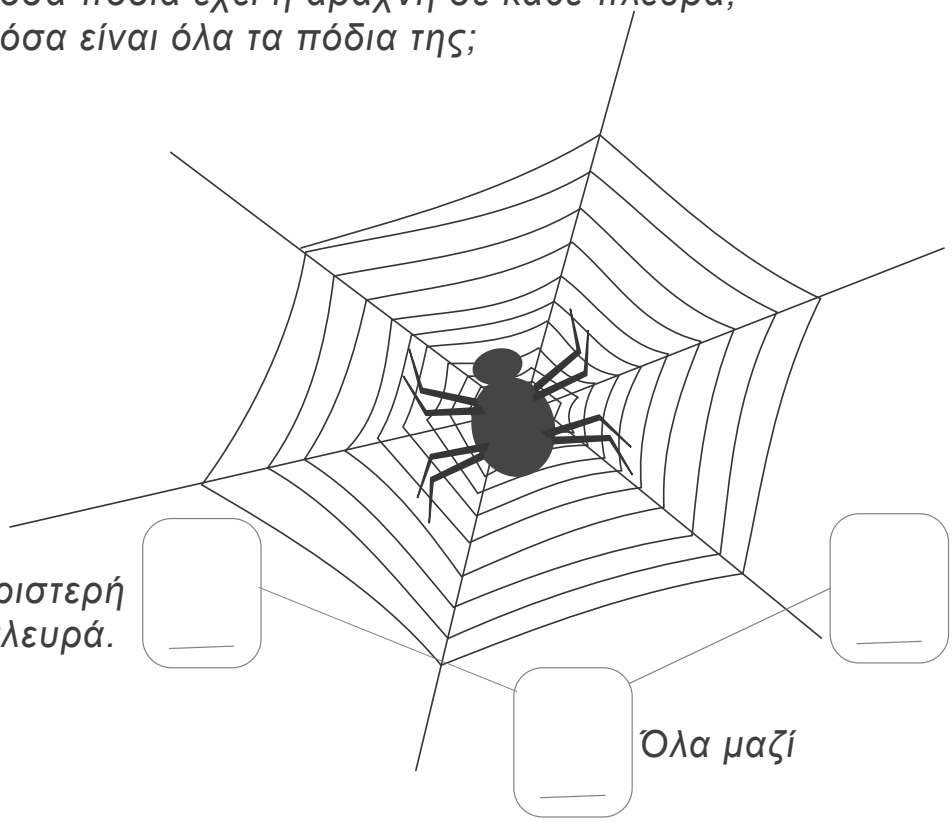

- Πόσα πόδια έχει η αράχνη σε κάθε πλευρά;
- Πόσα είναι όλα τα πόδια της;

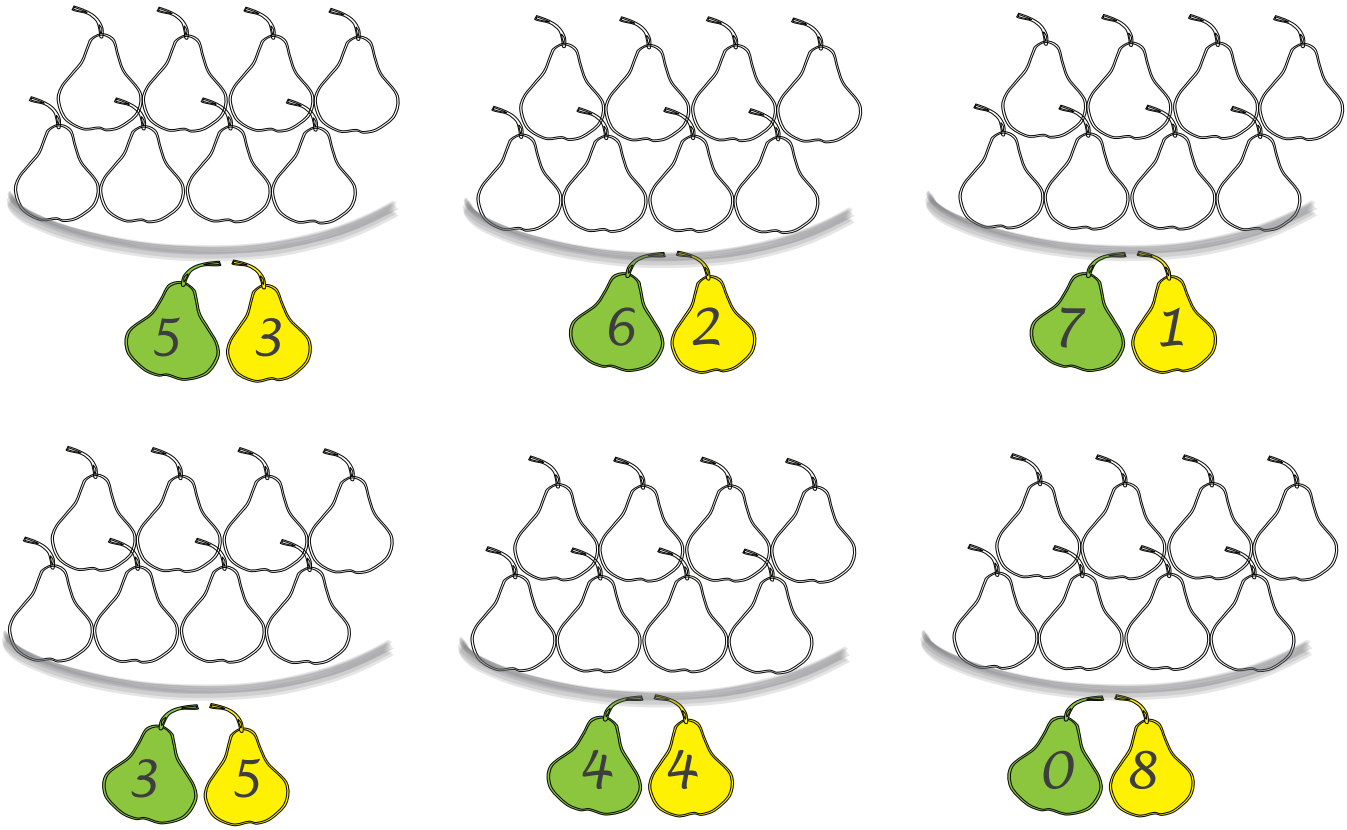

Χρωμάτισε τα αχλάδια με τα χρώματα και τις ποσότητες που δείχνουν οι αριθμοί. - Πόσα είναι σε κάθε φρουτιέρα;