Όνομα : _____

3.4 Σύγκριση μεγεθών.

- Ποιο είναι πιο μεγάλο στην πραγματικότητα;
(Αρίθμησέ τα σύμφωνα με το μέγεθος.)

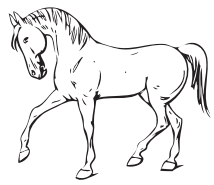	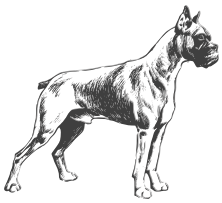	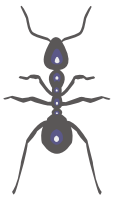	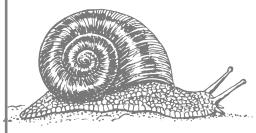	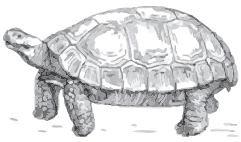
1				

Σύγκρινε όπως στο παράδειγμα. Ζωγράφισε και δικά σου πράγματα.

ΠΙΟ ΚΟΝΤΟ	ΣΥΓΚΡΙΝΕ ΜΕ	ΠΙΟ ΜΑΚΡΥ
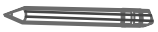	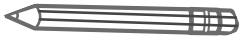	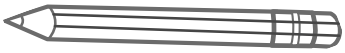
	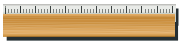	
	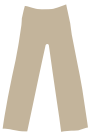	

- Ποια σκάλα έχει τα περισσότερα σκαλιά;
(Μέτρησε, κύκλωσε τον αριθμό και σύγκρινε.)

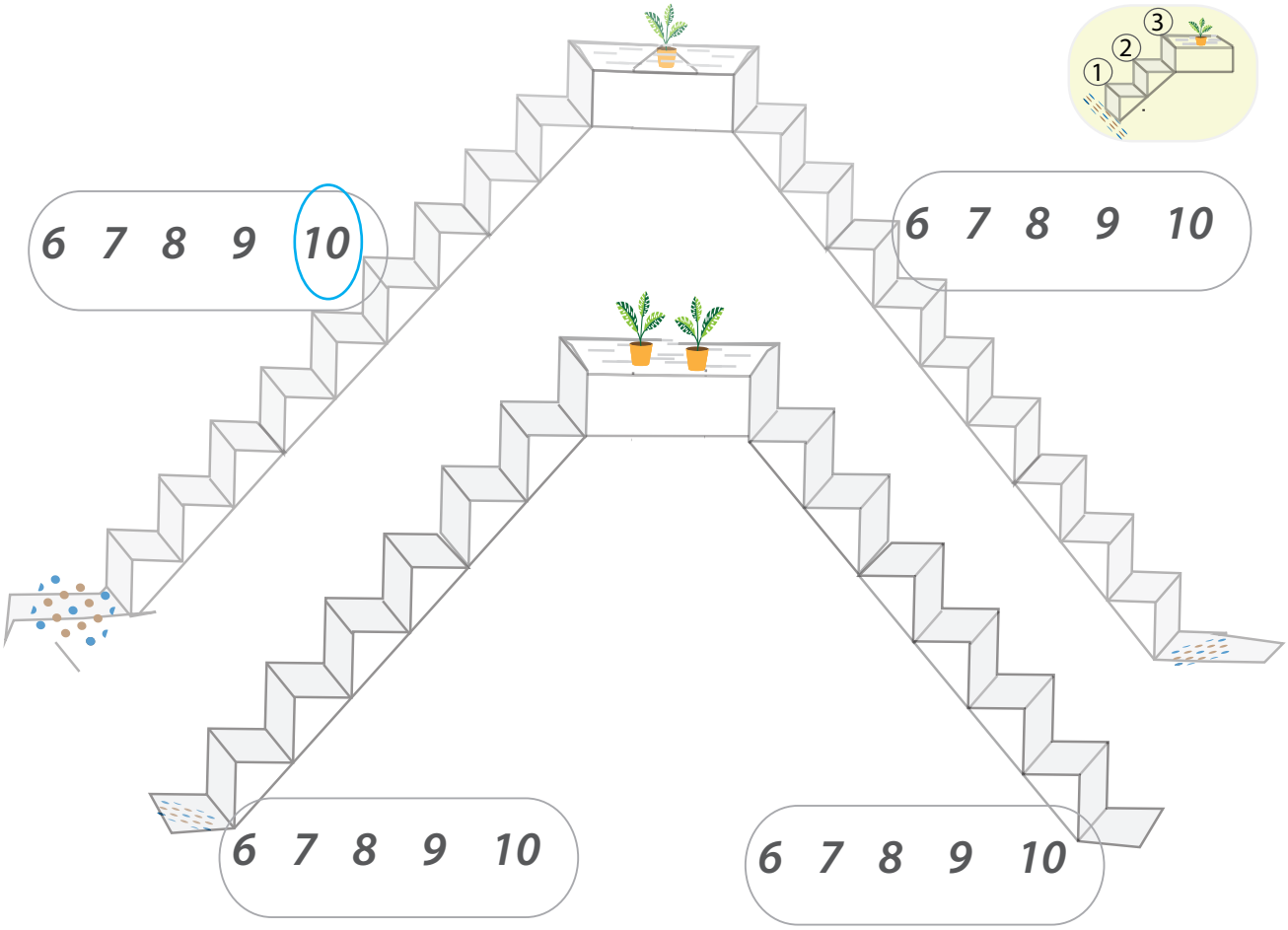

Βάλε τα δέντρα στη σειρά, σύμφωνα με το ύψος τους.

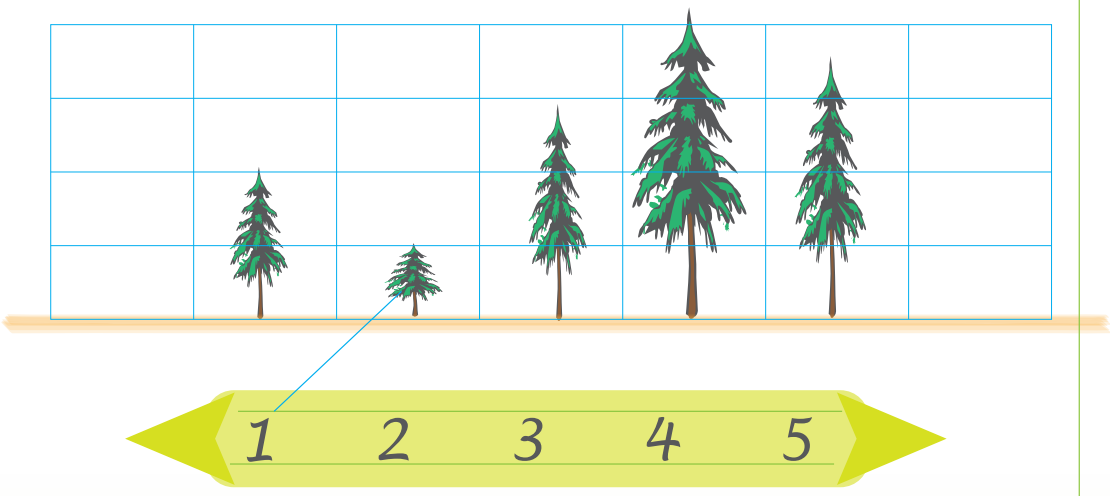